Matemática A 11.º

Ficha+Aulas de Função racional

Conteúdo: 5 aulas e 29 exercícios em vídeo.
Versão: 10 de janeiro de 2022.
Verifique se existe versão com data mais recente: aqui.
Autor: Rui Paiva (ruipaivac@gmail.com, www.academiaaberta.pt).
Instruções: Vídeo da aula → Exercícios → Confirmar resultados nos vídeos
Nota: Para visualizar a resolução dum exercício deve clicar no ícone .

AULA 1: Função racional. Noção intuitiva de limite. Assíntotas

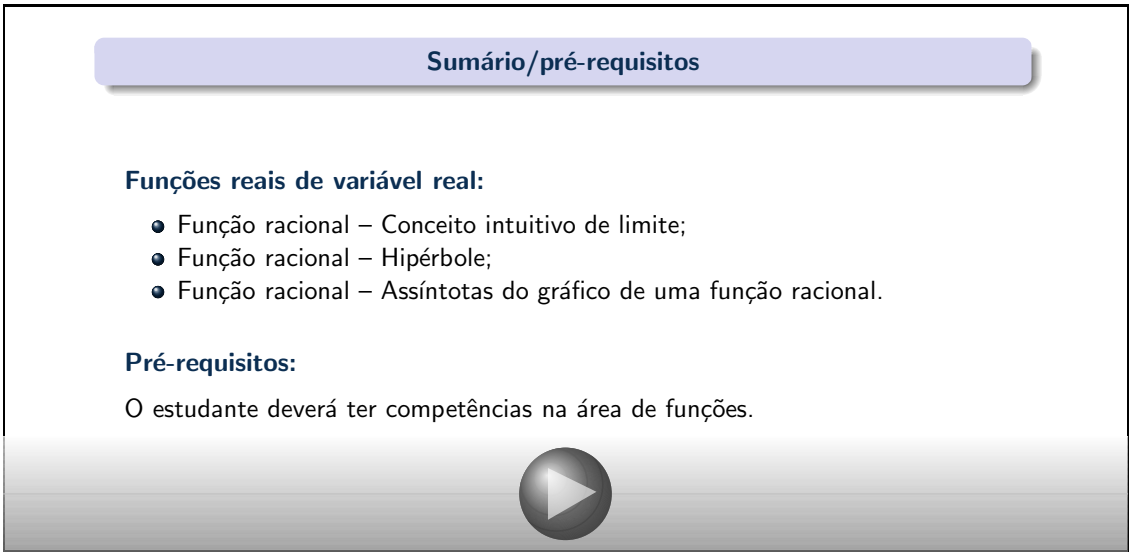

Se tiver dificuldades em visualizar a Aula 1 clique em .

1.1. Indique quais das seguintes funções são racionais:

$$f(x) = \frac{-2x + 4x^3 - 2}{2x^2 - 3x + 4}; \qquad g(x) = \frac{\sqrt{2}x^4 - 16}{1 - x}; \qquad h(x) = \frac{\sqrt{2 - x^2}}{x^3 + 1};$$

$$i(x) = x^4 - 4x + 5x^2 - 3; \qquad j(x) = \frac{1}{x} + \frac{2}{x^2}; \qquad l(x) = (x - 1)^{-1}.$$

1.2. Determine o domínio de cada uma das seguintes funções racionais:

$$f(x) = \frac{3x - 5}{1 - x^2}; \qquad g(x) = \frac{(x^2 + 5)^8}{12 - 6x - 6x^2}; \qquad h(x) = \frac{6x^2 - x - 5}{(8 + x)^2};$$

$$i(x) = \frac{3x - 5}{4 + x^2}.$$

Rui Paiva

1.3.

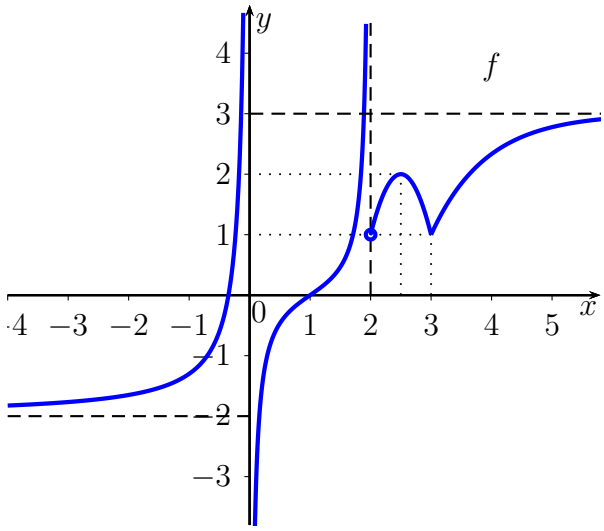

Na figura seguinte está representado parte do gráfico de f

(a) Indique as equações das assíntotas do gráfico de f.

(b) Indique:

$$\lim_{x\to 0^-} f(x); \quad \lim_{x\to 0^+} f(x); \quad \lim_{x\to 2^-} f(x); \quad \lim_{x\to 2^+} f(x); \quad \lim_{x\to -\infty} f(x); \quad \lim_{x\to +\infty} f(x)$$

AULA 2: Função homográfica

Sumário/pré-requisitos

Funções reais de variável real:

- Função racional – Função homográfica

Pré-requisitos:

O estudante deverá ter competências nas áreas de conjuntos, conjuntos numéricos e referenciais cartesianos em duas dimensões. Deverá ainda conhecer o conceito de limite de uma função real de variável real.

Se tiver dificuldades em visualizar a Aula 2 clique em .

2.1. Considere as funções definidas por $f(x) = \dfrac{x+3}{x-1}$ e $g(x) = \dfrac{2x-1}{3-x}$.

(a) Escreva $f(x)$ e $g(x)$ na forma $y = k_1 + \dfrac{k_2}{cx+d}$ para constantes reais k_1, k_2, c e d.

Rui Paiva

(b) Estuda o domínio, o contradomínio e as equações das assíntotas de cada uma das funções.

2.2.

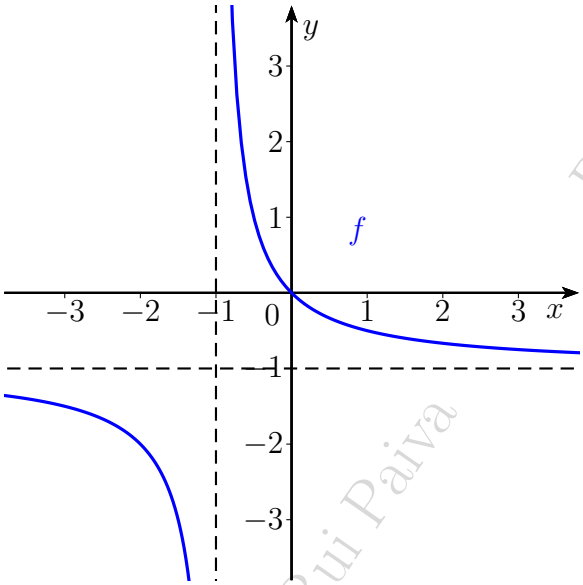

A hipérbole da figura seguinte é parte do gráfico da função definida por $f(x) = a + \dfrac{b}{cx+2}$.

(a) Indique as assíntotas da hipérbole.

(b) Calcule a, b e c.

(c) Indique:

(i) $\lim\limits_{x\to+\infty} f(x)$ (ii) $\lim\limits_{x\to-\infty} f(x)$ (iii) $\lim\limits_{x\to(-1)^-} f(x)$ (iv) $\lim\limits_{x\to(-1)^+} f(x)$

2.3. Luís, um jovem empresário agrícola, decidiu dedicar-se à criação de avestruzes. Recolhendo informações, concluiu que a variação da população de avestruzes seguia a lei

$$P(t) = \frac{80 + 250t}{t + k}$$

em que P representa o número de avestruzes ao fim de t meses.

(a) Sabendo que ao fim de 2 meses o Luís tinha 145 avestruzes determine k e indique o número de avestruzes com que o Luís começou a sua actividade.

(b) Justifique convenientemente a afirmação: "a população de avestruzes não ultrapassará 250 unidades".

Rui Paiva

AULA 3: Determinação das assíntotas

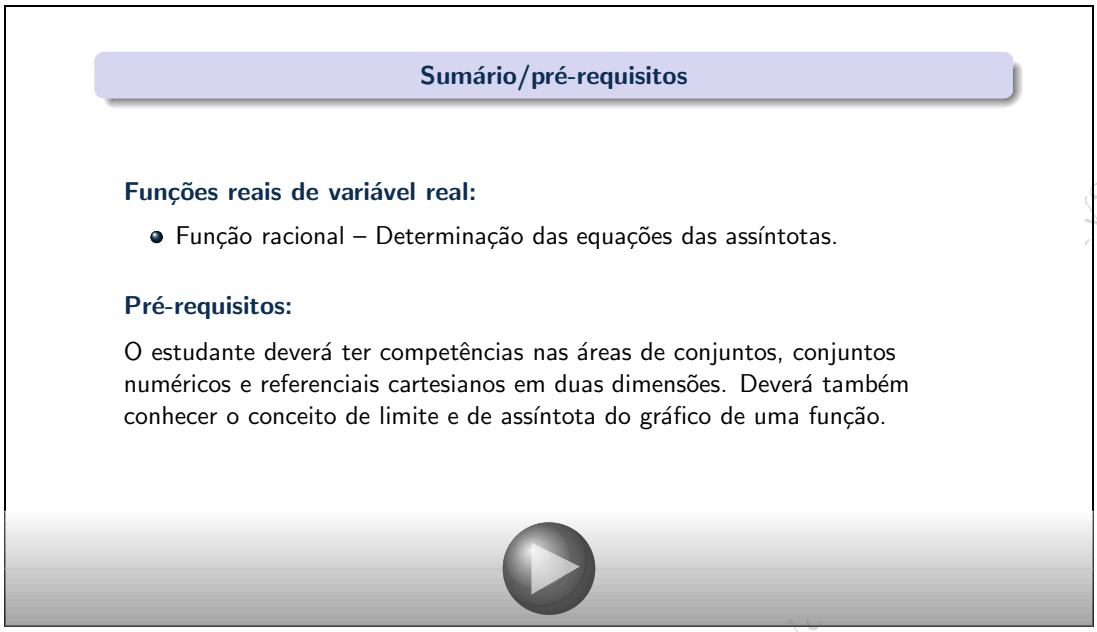

Se tiver dificuldades em visualizar a Aula 3 clique em .

3.1. Determine as equações das assíntotas de cada uma das seguintes funções definidas pelas suas expressões algébricas.

(a) $f(x) = \dfrac{2x+4}{x^2-9}$; (b) $f(x) = \dfrac{4x^2-5}{2-2x^2}$; (c) $f(x) = \dfrac{2x^2-5x+1}{x-3}$;

(d) $f(x) = \dfrac{x^5}{x^2+9}$; (e) $f(x) = \dfrac{1+x^3}{x-1}$; (f) $f(x) = \dfrac{-x^3-4x^2+6x+16}{x^2-4}$;

AULA 4: Operações com expressões racionais

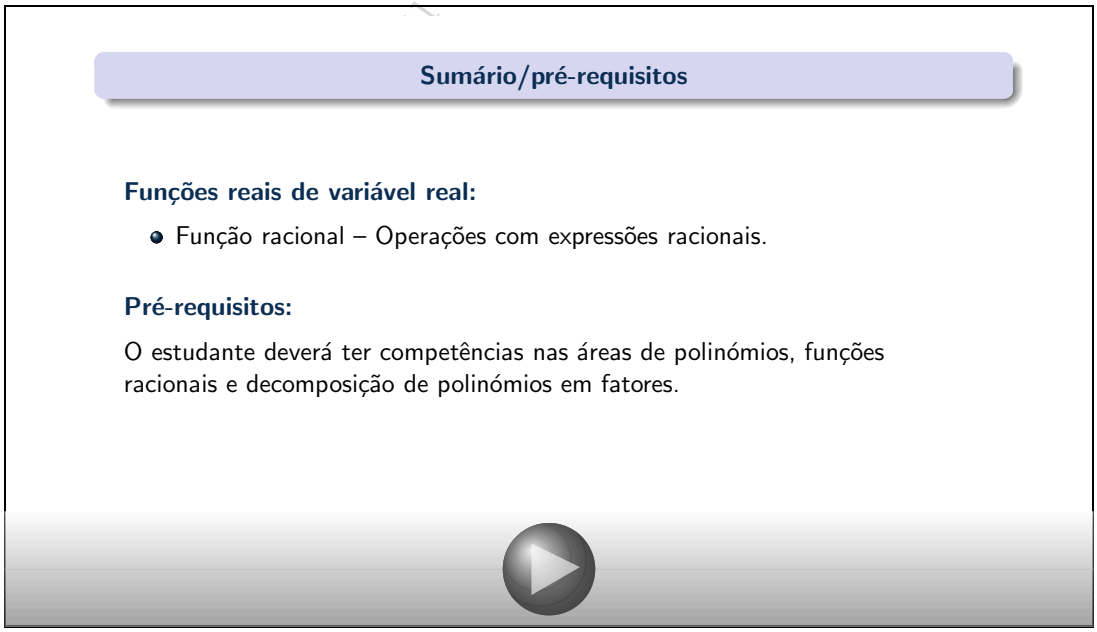

Se tiver dificuldades em visualizar a Aula 4 clique em .

4.1. Simplifique cada uma das seguintes expressões indicando o conjunto onde a simplificação é válida:

(a) $\dfrac{x-4}{x^2-9}+\dfrac{2}{x-3}$;

(b) $\dfrac{x}{x^2-4}\times\dfrac{x-2}{x+1}$;

(c) $\dfrac{1-x}{x}+\dfrac{2}{x^2-3x}$;

(d) $\dfrac{5-x}{x^2-2x-3}-\dfrac{2x}{x+1}$;

(e) $\dfrac{x^2-1}{x+1}$;

(f) $\dfrac{x^3-16x}{x+4}$.

Rui Paiva

AULA 5: Equações e inequações fracionárias

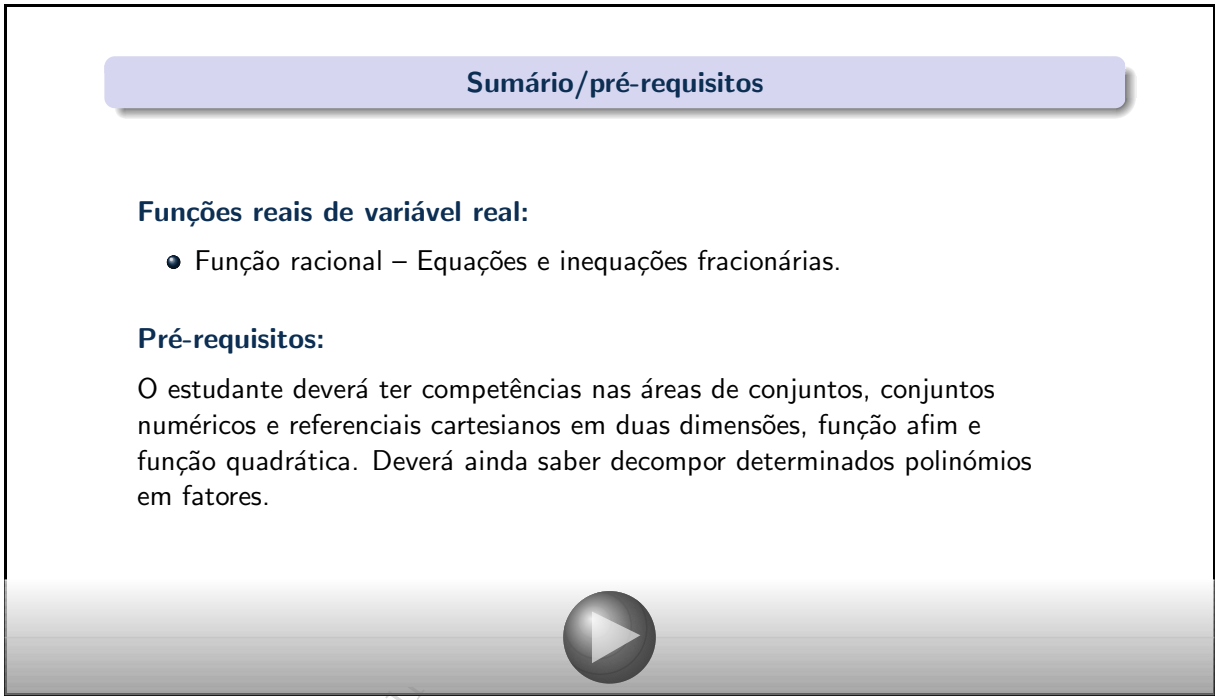

Se tiver dificuldades em visualizar a Aula 5 clique em .

5.1. Resolva em $\mathbb{R}$ cada uma das seguintes condições:

(a) $\dfrac{x-4}{x^2-1}=0$;

(b) $\dfrac{x^2-2x}{x-2}=0$;

(c) $\dfrac{4}{4x^2-1}-\dfrac{2}{2x+1}=\dfrac{x}{1-2x}$;

(d) $\dfrac{3x-6}{4-x}>0$;

(e) $\dfrac{x^2+x-2}{x+3}\geq 0$;

(f) $\dfrac{1}{x-x^2}+\dfrac{1}{x-1}+\dfrac{1}{3}\geq 0$.

Rui Paiva